ACTIVIDADES

para trabajar

TDAH

@cler_logopedia

Descarga de eduki.com con el identificador único 75291908. Solo para uso en la propia clase. Distribución prohibida

ATENCIÓN Y LECTURA

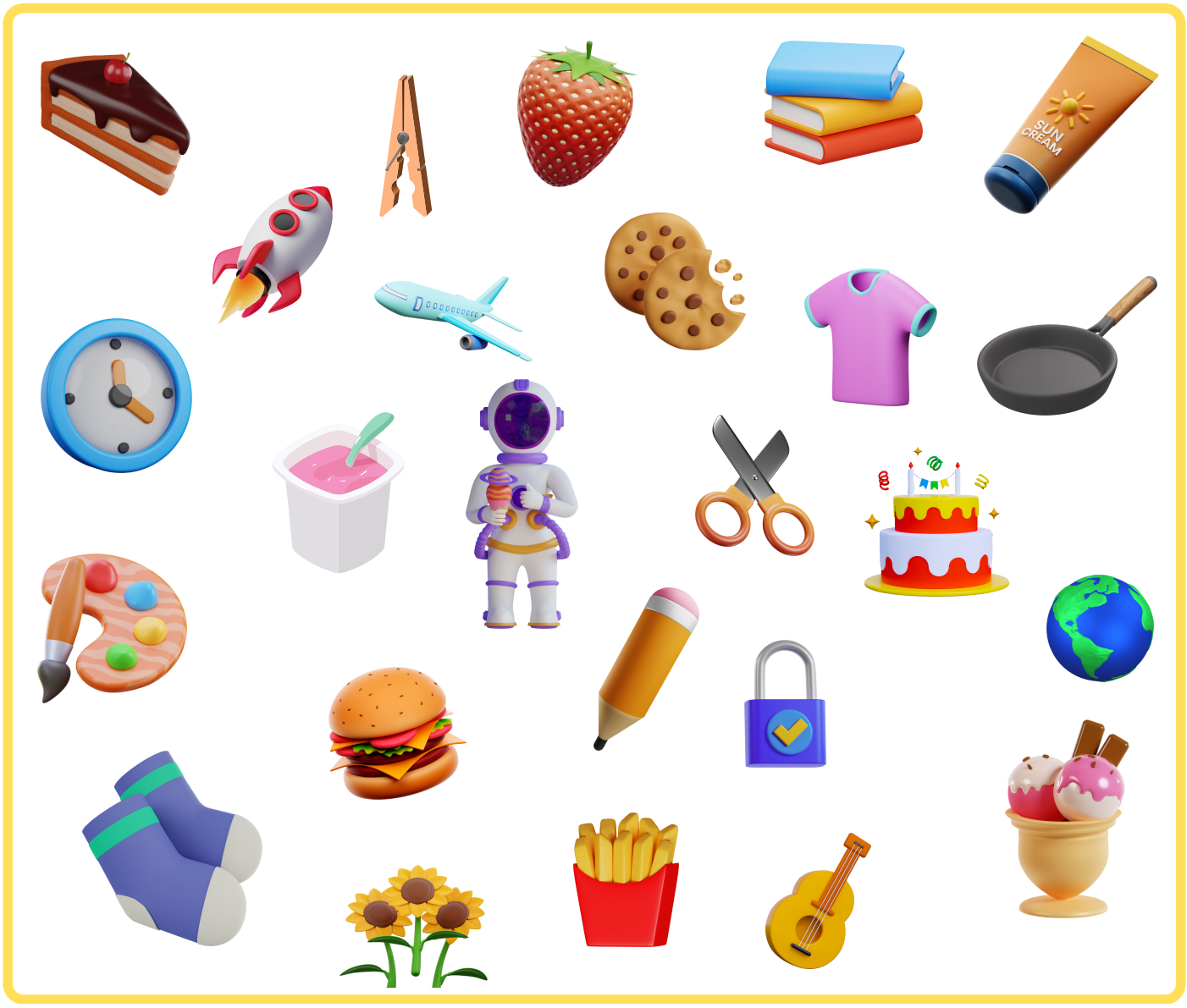

Lee las palabras y rodea las imagenes

helado	pantalón
tijeras	calcetines
carpeta	pastel
avión	galleta
patatas	fresa

Descarga de eduki.com con el identificador único 75291908. Solo para uso en la propia clase. Distribución prohibida

ATENCIÓN

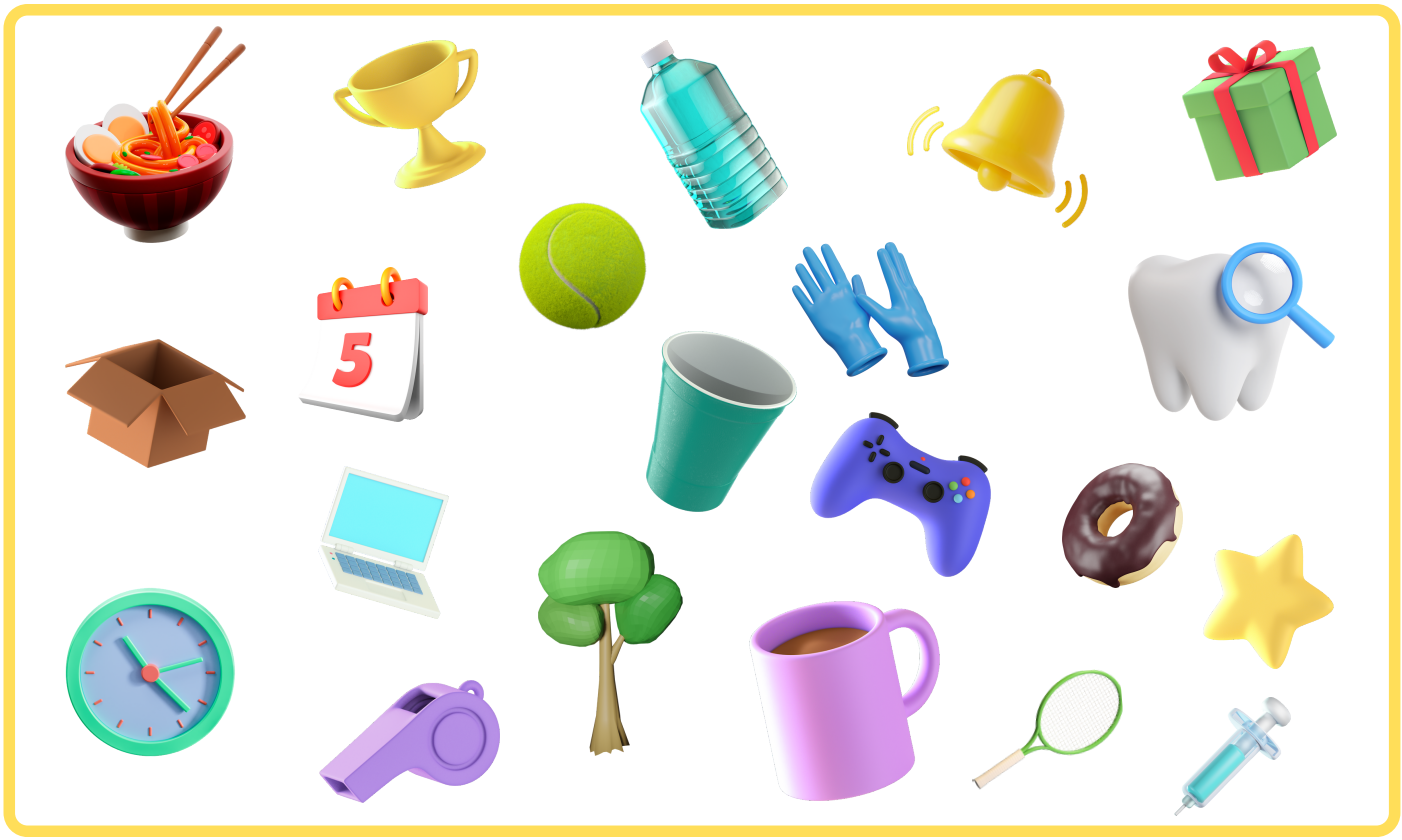

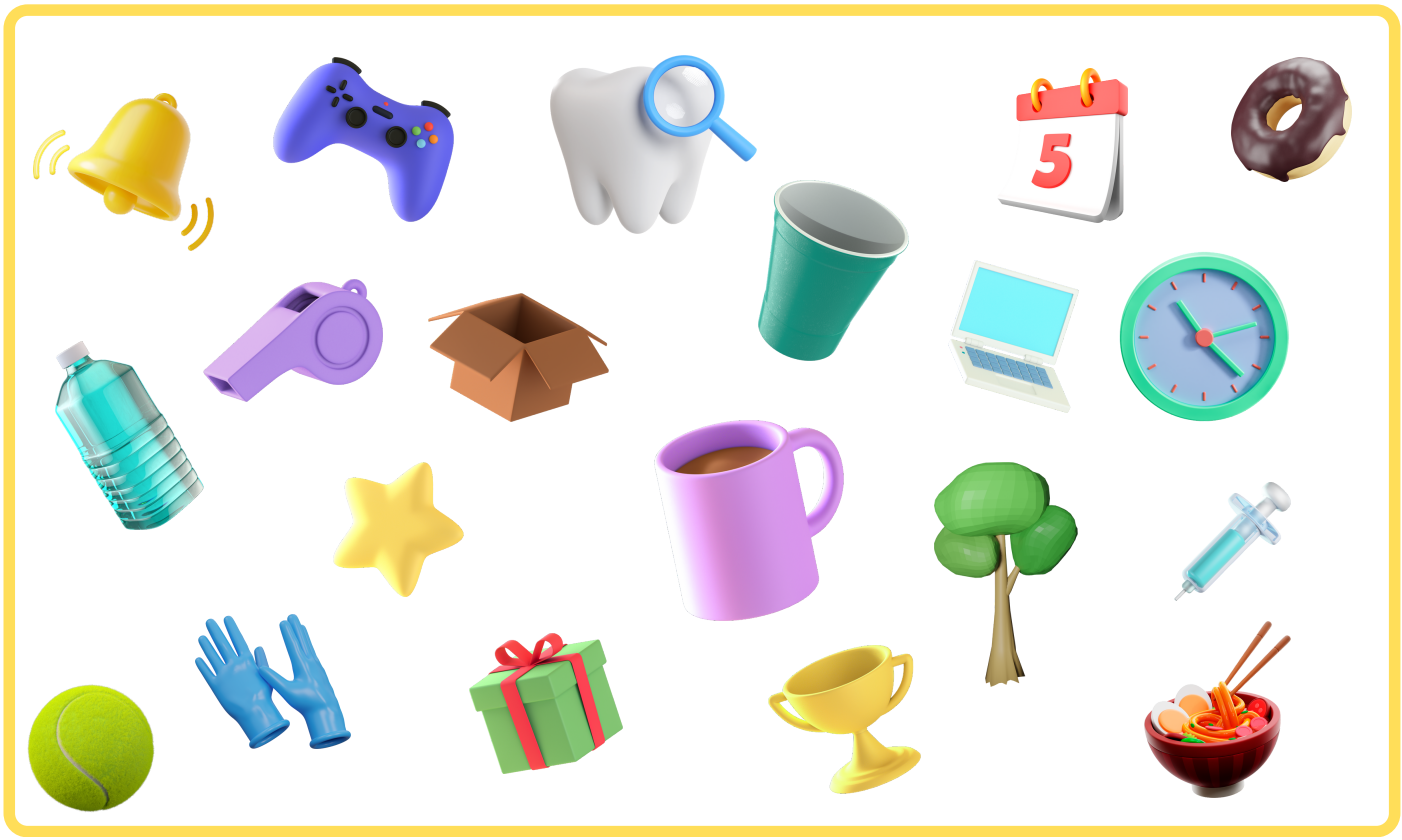

Rodea el dibujo que falta en el cuadro de abajo

Descarga de eduki.com con el identificador único 75291908. Solo para uso en la propia clase. Distribución prohibida

MEMORIA

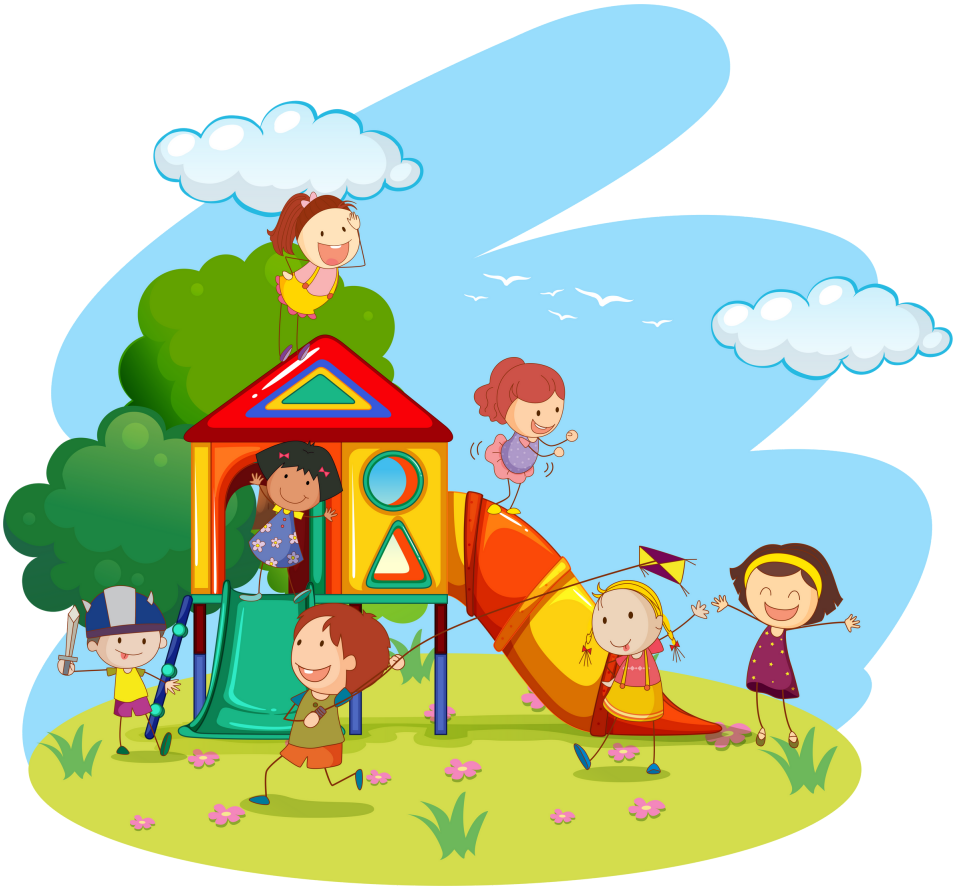

Memoriza el dibujo, dobla la hoja y conteta las preguntas

CONTESTA LAS SIGUIENTES PREGUNTAS

¿Cuántos niños aparecen en el dibujo?

¿De qué color es el tobogan?

¿Alguno de los niños lleva una cometa?

¿Es una niña la que está encima de la caseta?

¿Cuántas niñas hay?

Descarga de eduki.com con el identificador único 75291908. Solo para uso en la propia clase. Distribución prohibida

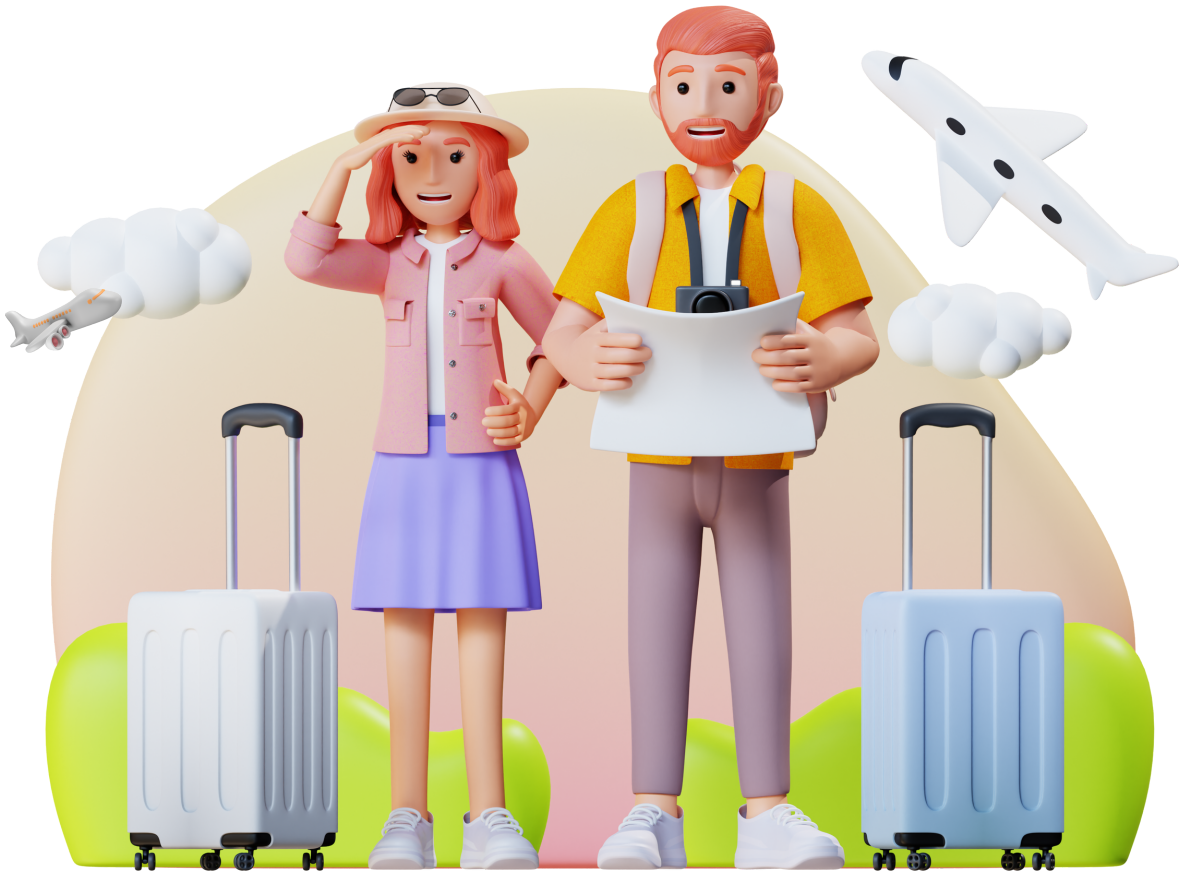

Memoriza las siguientes imágenes y dobla la hoja:

Contesta las siguientes preguntas

- Cuántas maletas hay?
- De qué color es la falda de la mujer?
- El hombre lleva sombrero?
- Qué tiene en las manos el hombre?
- Hay algún avión en la imagen?
- Cuántos bolsillos tiene la chaqueta de la mujer?
- El hombre lleva una cámara colgada en el cuello?
- Cuántas nubes hay?

Descarga de eduki.com con el identificador único 75291908. Solo para uso en la propia clase. Distribución prohibida

PERCEPCIÓN VISUAL

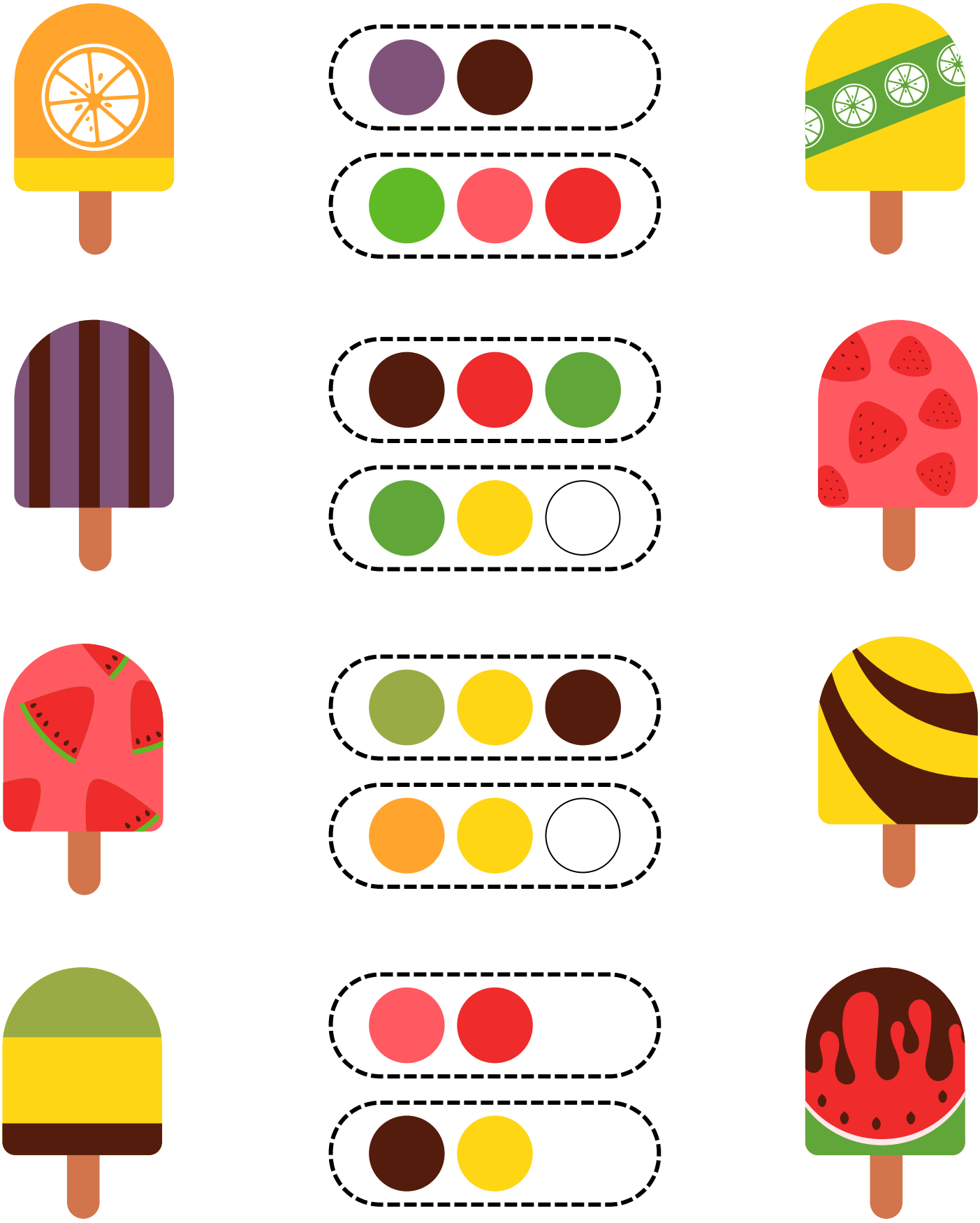

Une cada helado con sus colores.

Descarga de eduki.com con el identificador único 75291908. Solo para uso en la propia clase. Distribución prohibida

ATENCIÓN Y LECTURA

Lee las indicaciones y dibujalas en la tabla

1.- Dibuja una piña en el lado derecho de las gafas

2.- Dibuja un avión a la izquierda del sombrero

3.- Dibuja una flor debajo de las gafas

4.- Dibuja un globo en la 4r casilla

5.- Dibuja una taza a la izquierda de la flor

6.- Dibuja una lupa al lado de la piña

	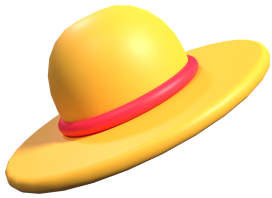		
	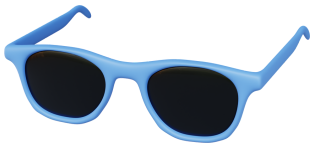		

Descarga de eduki.com con el identificador único 75291908. Solo para uso en la propia clase. Distribución prohibida

ATENCIÓN Y ORIENTACIÓN

Sigue las indicaciones de las flechas

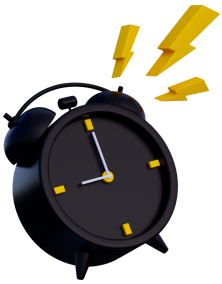

SALIDA

A QUÉ IMAGEN HAS LLEGADO?

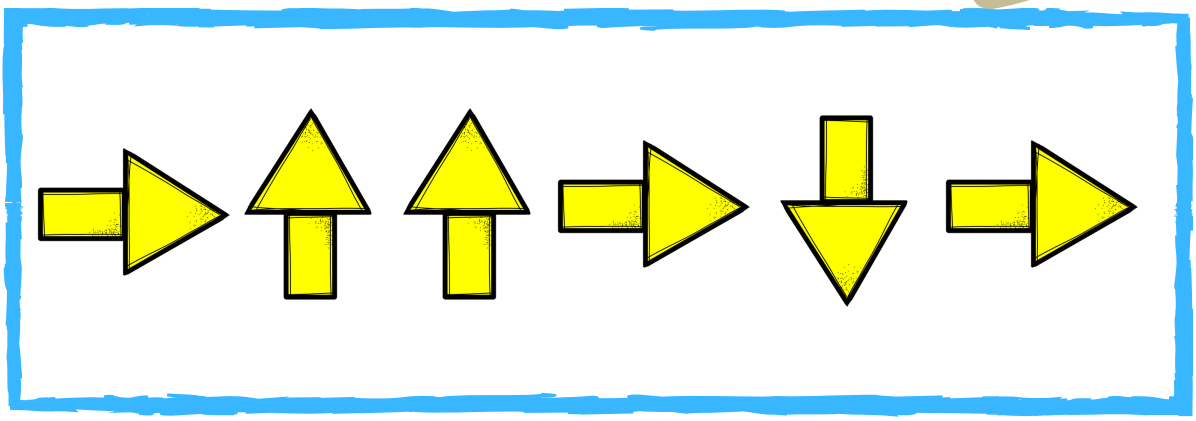

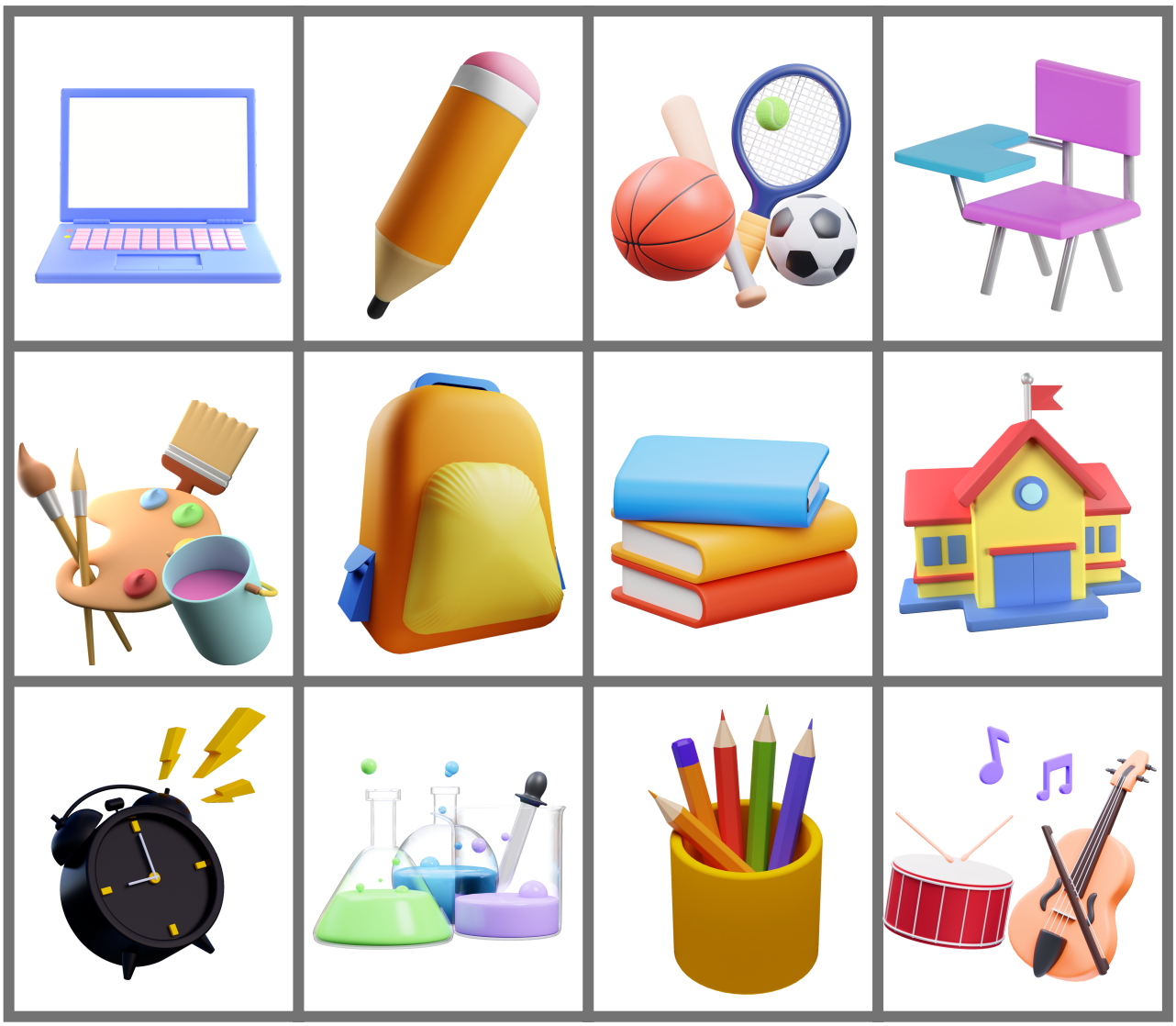

Descarga de eduki.com con el identificador único 75291908. Solo para uso en la propia clase. Distribución prohibida

Escribe la fruta que corresponde al código observando la tabla

	1	2	3	4	5	6
A		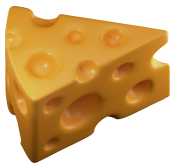			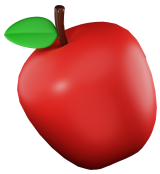	
B	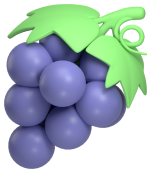			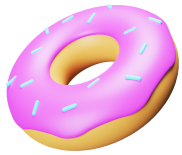		
C		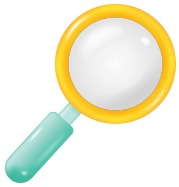	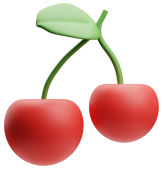			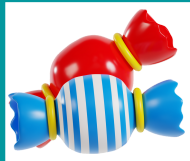
D		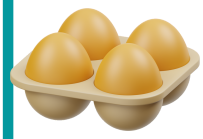		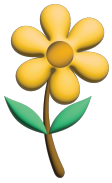		
E	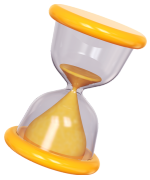		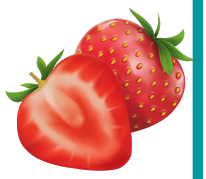			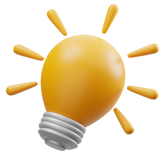

A+5= .....

E+3= .....

D+2= .....

B+1= .....

C+3= .....

A+2= .....

E+6= .....

B+4= .....

C+2= .....

E+1= .....

C+6= .....

D+4= .....

Descarga de eduki.com con el identificador único 75291908. Solo para uso en la propia clase. Distribución prohibida

Cuenta el número de imágenes que hay en la tabla y escríbelo

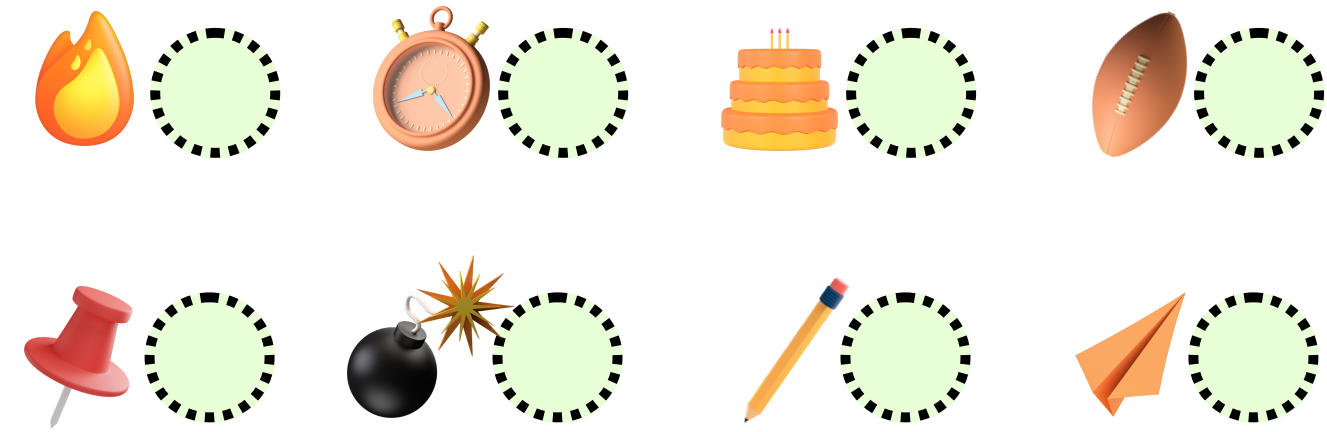

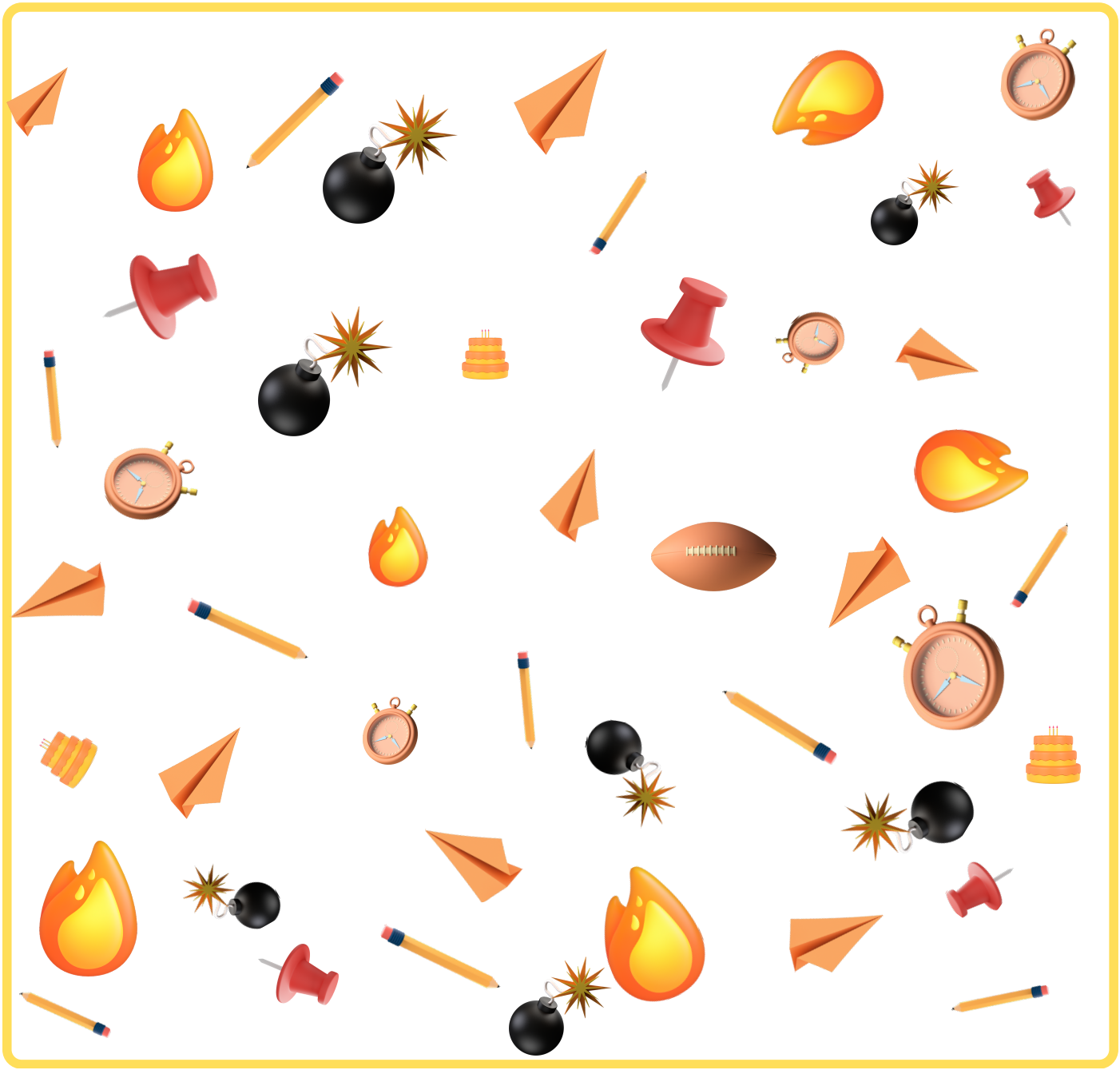

Descarga de eduki.com con el identificador único 75291908. Solo para uso en la propia clase. Distribución prohibida

¡Ayuda a Marco a llegar a su casa!

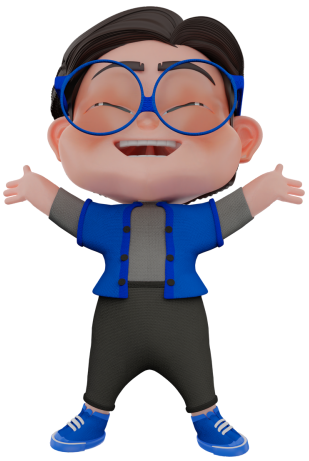

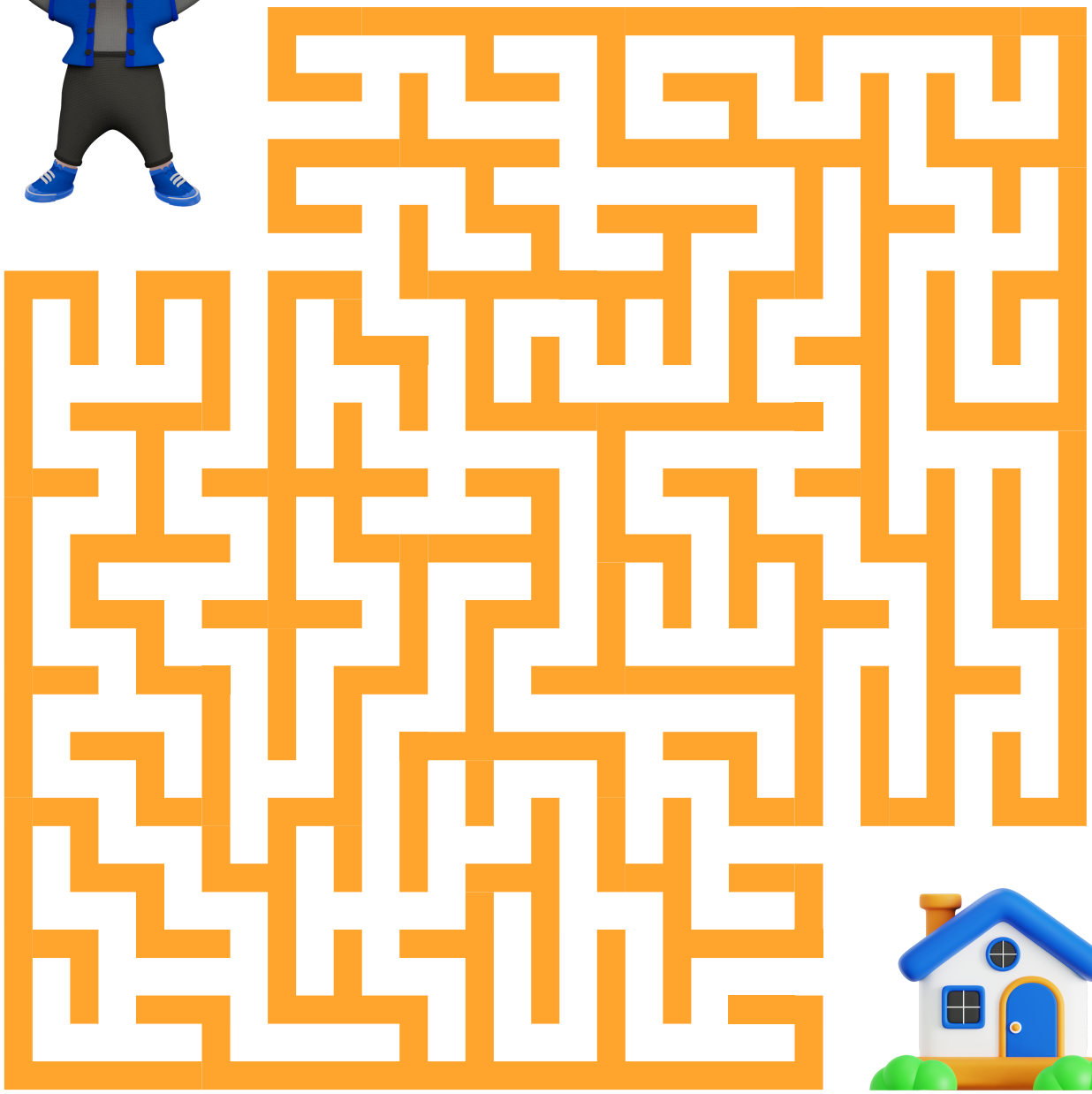

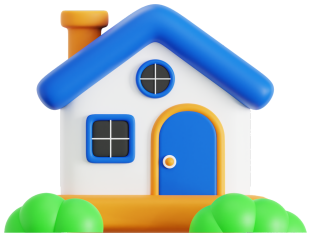

Descarga de eduki.com con el identificador único 75291908. Solo para uso en la propia clase. Distribución prohibida